Nombre y apellidos: .....

Curso: ..... **Fecha:** .....

1

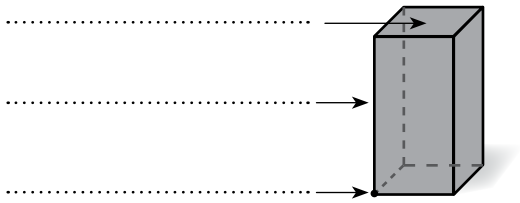

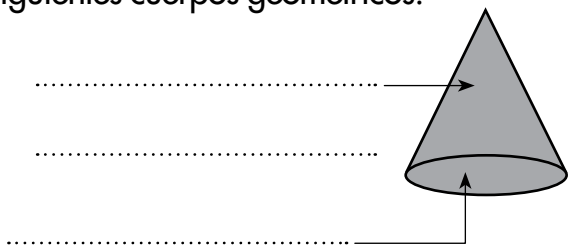

Nombra los elementos que se señalan en los siguientes cuerpos geométricos:

2

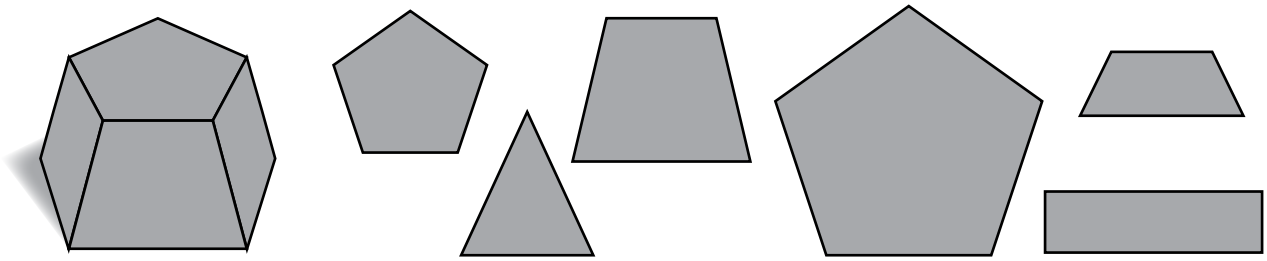

Rodea las caras de este poliedro:

3

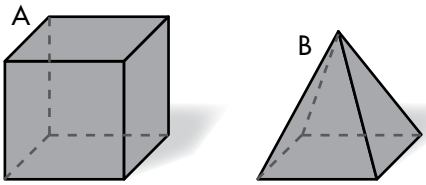

Observa estos poliedros y completa:

	CARAS	VÉRTICES	ARISTAS
A			
B			

4

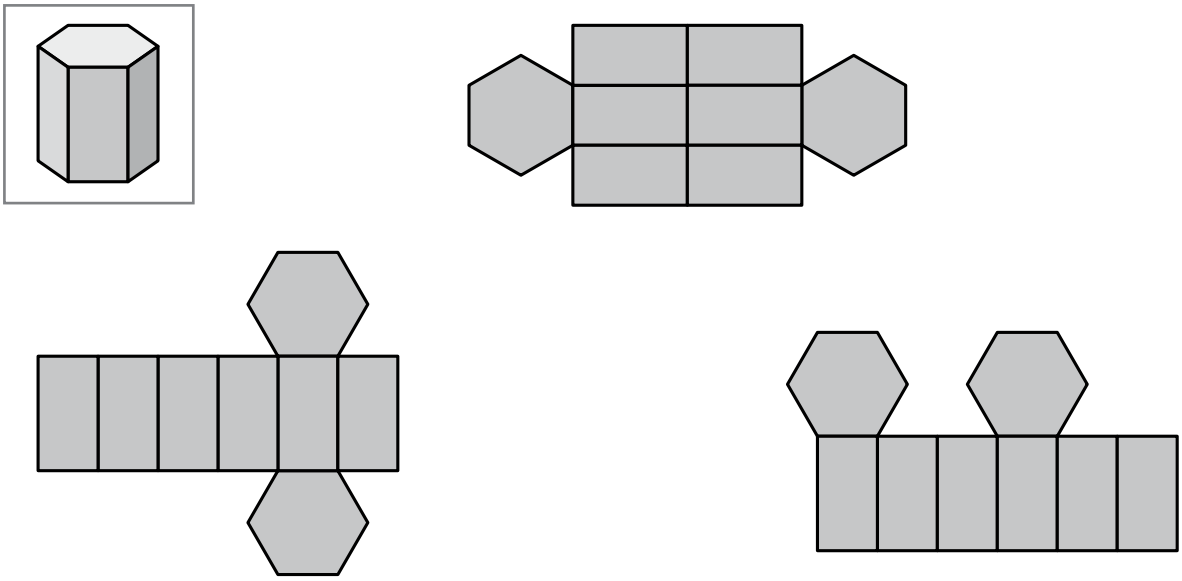

¿Con cuál de estos recortables puedes construir este prisma?:

© GRUPO ANAYA, S.A., Matemáticas 4.º Educación Primaria. Material fotocopiable autorizado.

Nombre y apellidos: .....

Curso: ..... **Fecha:** .....

5

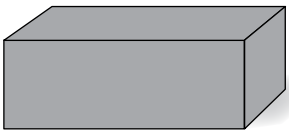

Dibuja todas las caras de este prisma:

6 Dibuja un cilindro y un cono.

7

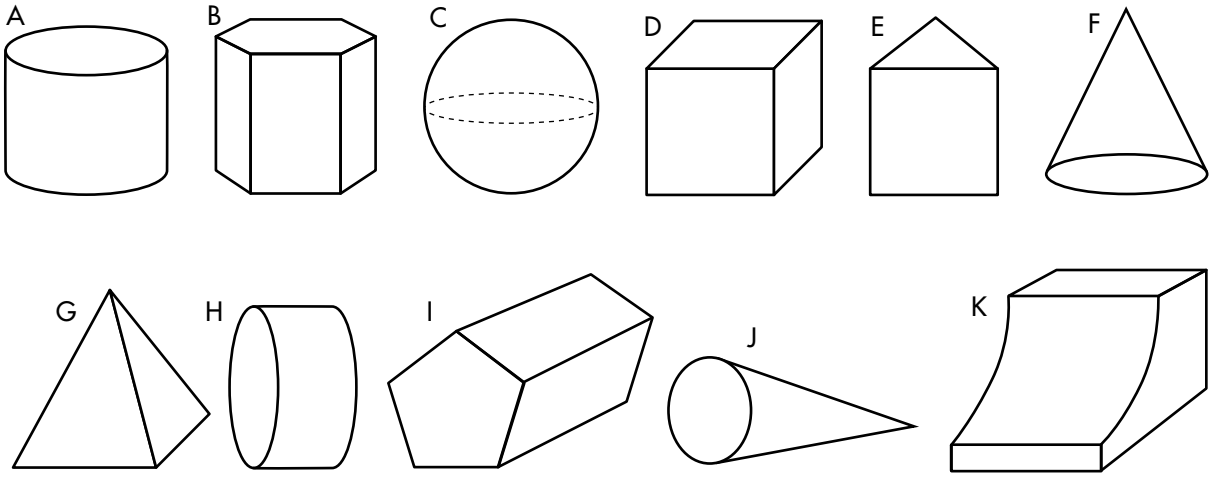

Colorea de verde los poliedros, de naranja los cuerpos redondos, y completa la tabla.

PRISMAS	PIRÁMIDES	CILINDROS	CONOS	ESFERAS	OTROS

© GRUPO ANAYA, S.A., Matemáticas 4.º Educación Primaria. Material fotocopiable autorizado.