POLÍGONOS

Nombre: _____ Fecha: _____

1.- Completa la tabla

	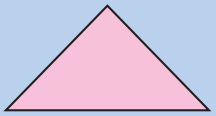	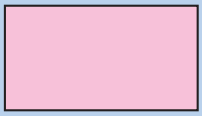	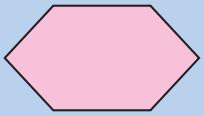	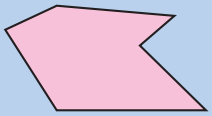
Número de lados				
Número de vértices				

2.-

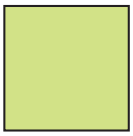

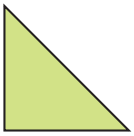

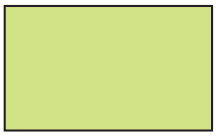

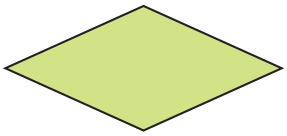

Escribe el nombre de cada polígono

3.-

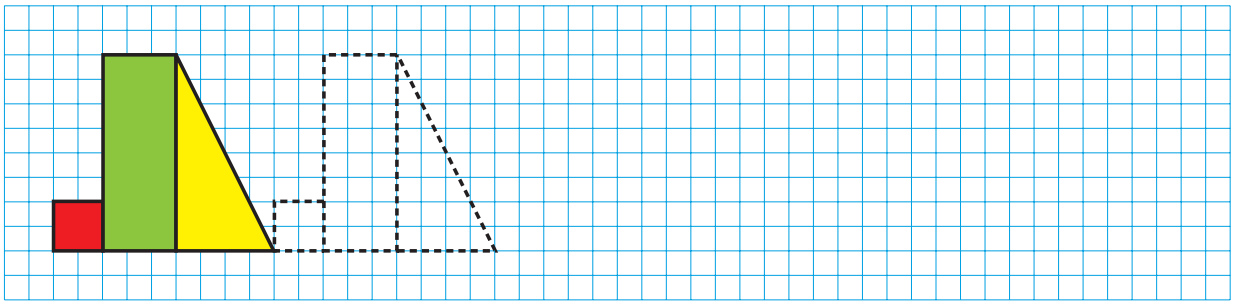

Acaba de dibujar la cenefa y coloréala

4.-

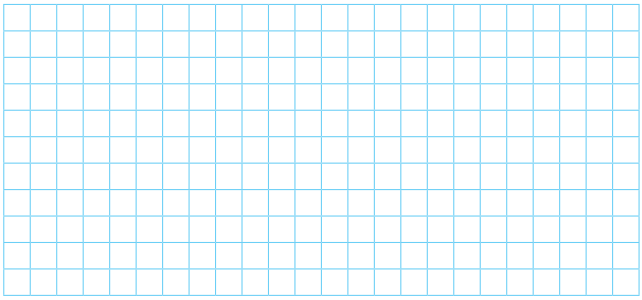

Dibuja una figura formada por un triángulo, un cuadrado y un rectángulo. Después, coloréala